Centralna Komisja Egzaminacyjna

Arkusz zawiera informacje prawnie chronione do momentu rozpoczęcia egzaminu.

Układ graficzny © CKE 2010

WPISUJE ZDAJĄCY

KOD **PESEL**

Miejsce na naklejkę z kodem

dysleksja

Materiały pobrane z serwisu www.zadania.info

EGZAMIN MATURALNY Z MATEMATYKI

POZIOM ROZSZERZONY

MAJ 2013

Czas pracy: 180 minut

1. Sprawdź, czy arkusz egzaminacyjny zawiera 20 stron (zadania 1 – 12). Ewentualny brak zgłoś przewodniczącemu zespołu nadzorującego egzamin.
2. Rozwiązania zadań i odpowiedzi wpisuj w miejscu na to przeznaczonym.
3. Pamiętaj, że pominięcie argumentacji lub istotnych obliczeń w rozwiązaniu zadania otwartego może spowodować, że za to rozwiązanie nie będziesz mógł dostać pełnej liczby punktów.
4. Pisz czytelnie i używaj tylko długopisu lub pióra z czarnym tuszem lub atramentem.
5. Nie używaj korektora, a błędne zapisy wyraźnie przekreśl.
6. Pamiętaj, że zapisy w brudnopisie nie będą oceniane.
7. Możesz korzystać z zestawu wzorów matematycznych, cyrkla i linijki oraz kalkulatora.
8. Na tej stronie oraz na karcie odpowiedzi wpisz swój numer PESEL i przyklej naklejkę z kodem.
9. Nie wpisuj żadnych znaków w części przeznaczonej dla egzaminatora.

Liczba punktów do uzyskania: 50

MMA-R1_1P-132

Zadanie 1. *(4 pkt)*

Rozwiąż nierówność $|2x-5|-|x+4| \le 2-2x$.

Odpowiedź: ..... .

Materiały pobrane z serwisu www.zadania.info

Zadanie 2. *(4 pkt)*

Trapez równoramienny $ABCD$ o podstawach AB i CD jest opisany na okręgu o promieniu r. Wykaż, że $4r^2 = |AB| \cdot |CD|$.

Wypełnia egzaminator	Nr zadania	1.	2.
	Maks. liczba pkt	4	4
	Uzyskana liczba pkt		

Materiały pobrane z serwisu www.zadania.info

Zadanie 3. *(3 pkt)*

Oblicz, ile jest liczb naturalnych sześciocyfrowych, w zapisie których występuje dokładnie trzy razy cyfra 0 i dokładnie raz występuje cyfra 5.

Materiały pobrane z serwisu www.zadania.info

Materiały pobrane z serwisu www.zadania.info

Odpowiedź: ..... .

Wypełnia egzaminator	**Nr zadania**	**3.**
	Maks. liczba pkt	**3**
	Uzyskana liczba pkt	

Zadanie 4. *(4 pkt)*

Rozwiąż równanie $\cos 2x + \cos x + 1 = 0$ dla $x \in \langle 0, 2\pi \rangle$.

Odpowiedź: ..... .

Materiały pobrane z serwisu www.zadania.info

Zadanie 5. *(5 pkt)*

Ciąg liczbowy (a, b, c) jest arytmetyczny i $a+b+c=33$, natomiast ciąg $(a-1, b+5, c+19)$ jest geometryczny. Oblicz a, b, c.

Odpowiedź: ..... .

Wypełnia egzaminator	Nr zadania	4.	5.
	Maks. liczba pkt	4	5
	Uzyskana liczba pkt		

Materiały pobrane z serwisu www.zadania.info

Zadanie 6. *(6 pkt)*

Wyznacz wszystkie wartości parametru m, dla których równanie $x^2+2(1-m)x+m^2-m=0$ ma dwa różne rozwiązania rzeczywiste x_1, x_2 spełniające warunek $x_1\cdot x_2\le 6m\le x_1^2+x_2^2$.

Materiały pobrane z serwisu www.zadania.info

Materiały pobrane z serwisu www.zadania.info

Odpowiedź: ..... .

Wypełnia egzaminator	**Nr zadania**	**6.**
	Maks. liczba pkt	**6**
	Uzyskana liczba pkt	

Zadanie 7. *(4 pkt)*

Prosta o równaniu $3x-4y-36=0$ przecina okrąg o środku $S=(3,12)$ w punktach A i B. Długość odcinka AB jest równa 40. Wyznacz równanie tego okręgu.

Materiały pobrane z serwisu www.zadania.info

Materiały pobrane z serwisu www.zadania.info

Odpowiedź: ..... .

Wypełnia egzaminator	**Nr zadania**	**7.**
	Maks. liczba pkt	**4**
	Uzyskana liczba pkt	

Zadanie 8. *(4 pkt)*

Reszta z dzielenia wielomianu $W(x) = 4x^3 - 5x^2 - 23x + m$ przez dwumian $x+1$ jest równa 20. Oblicz wartość współczynnika m oraz pierwiastki tego wielomianu.

Odpowiedź: .....

Materiały pobrane z serwisu www.zadania.info

Zadanie 9. *(5 pkt)*

Dany jest trójkąt ABC, w którym $|AC| = 17$ i $|BC| = 10$. Na boku AB leży punkt D taki, że $|AD| : |DB| = 3 : 4$ oraz $|DC| = 10$. Oblicz pole trójkąta ABC.

Odpowiedź: ..... .

Wypełnia egzaminator	Nr zadania	8.	9.
	Maks. liczba pkt	4	5
	Uzyskana liczba pkt		

Materiały pobrane z serwisu www.zadania.info

Zadanie 10. *(4 pkt)*

W ostrosłupie $ABCS$ podstawa ABC jest trójkątem równobocznym o boku długości a. Krawędź AS jest prostopadła do płaszczyzny podstawy. Odległość wierzchołka A od ściany BCS jest równa d. Wyznacz objętość tego ostrosłupa.

Materiały pobrane z serwisu www.zadania.info

Materiały pobrane z serwisu www.zadania.info

Odpowiedź: ..... .

Wypełnia egzaminator	**Nr zadania**	**10.**
	Maks. liczba pkt	**4**
	Uzyskana liczba pkt	

Zadanie 11. *(4 pkt)*

Rzucamy cztery razy symetryczną sześcienną kostką do gry. Oblicz prawdopodobieństwo zdarzenia polegającego na tym, że iloczyn liczb oczek otrzymanych we wszystkich czterech rzutach będzie równy 60.

Materiały pobrane z serwisu www.zadania.info

Materiały pobrane z serwisu www.zadania.info

Odpowiedź: ..... .

Wypełnia egzaminator	Nr zadania	11.
	Maks. liczba pkt	4
	Uzyskana liczba pkt	

Zadanie 12.

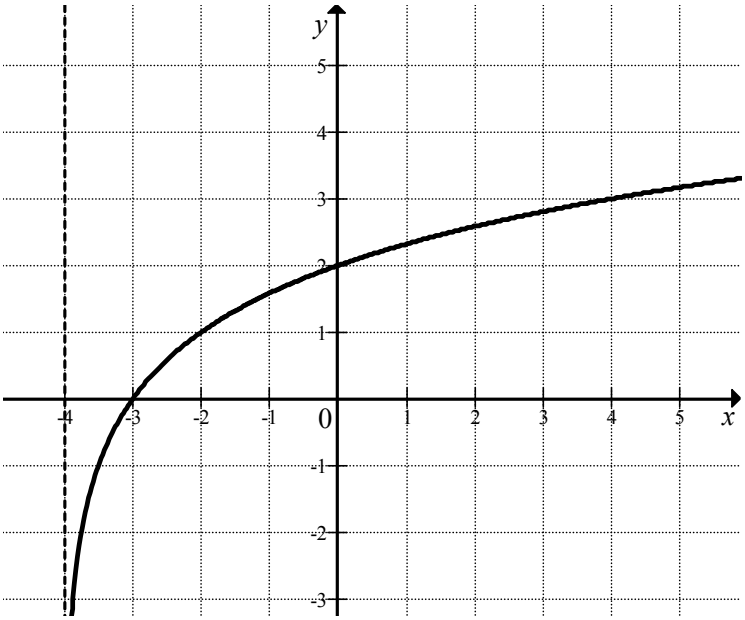

(3 pkt)

Na rysunku przedstawiony jest fragment wykresu funkcji logarytmicznej f określonej wzorem $f(x)=\log_2(x-p)$.

a) Podaj wartość p.

b) Narysuj wykres funkcji określonej wzorem $y=|f(x)|$.

c) Podaj wszystkie wartości parametru m, dla których równanie $|f(x)|=m$ ma dwa rozwiązania o przeciwnych znakach.

Materiały pobrane z serwisu www.zadania.info

Materiały pobrane z serwisu www.zadania.info

Odpowiedź: ..... .

Wypełnia egzaminator	Nr zadania	12.
	Maks. liczba pkt	3
	Uzyskana liczba pkt	

BRUDNOPIS

Materiały pobrane z serwisu www.zadania.info