Materiał ćwiczeniowy zawiera informacje prawnie chronione do momentu rozpoczęcia diagnozy.

Materiał ćwiczeniowy chroniony jest prawem autorskim. Materiału nie należy powielać ani udostępniać w żadnej innej formie (w tym umieszczać na stronach internetowych szkoły) poza wykorzystaniem jako ćwiczeniowego/diagnostycznego w szkole.

WPISUJE ZDAJĄCY

KOD	PESEL

OKRĘGOWA KOMISJA EGZAMINACYJNA W POZNANIU

STYCZEŃ 2012

MATERIAŁ ĆWICZENIOWY Z MATEMATYKI

POZIOM ROZSZERZONY

Czas pracy: 180 minut

Instrukcja dla zdającego

1. Sprawdź, czy arkusz zawiera 15 stron (zadania 1 – 11). Ewentualny brak zgłoś przewodniczącemu zespołu nadzorującego.
2. Rozwiązania zadań i odpowiedzi zamieść w miejscu na to przeznaczonym.
3. Pamiętaj, że pominięcie argumentacji lub istotnych obliczeń w rozwiązaniu zadania może spowodować, że za to rozwiązanie nie będziesz mógł dostać pełnej liczby punktów.
4. Pisz czytelnie i używaj tylko długopisu lub pióra z czarnym tuszem lub atramentem.
5. Nie używaj korektora, a błędne zapisy przekreśl.
6. Pamiętaj, że zapisy w brudnopisie nie podlegają ocenie.
7. Możesz korzystać z zestawu wzorów matematycznych, cyrkla i linijki oraz kalkulatora.

Życzymy powodzenia.

Liczba punktów do uzyskania: 50

Materiały pobrane z serwisu www.zadania.info

Zadanie 1. (*4 pkt*)

Jednym z pierwiastków wielomianu $W(x) = x^3 + mx^2 + nx + 2$ jest liczba 1. Reszta z dzielenia wielomianu $W(x)$ przez dwumian $x+1$ jest równa 4. Oblicz współczynniki m i n.

Odpowiedź: …….. .

Materiały pobrane z serwisu www.zadania.info

Zadanie 2. (*4 pkt*)

Rozwiąż równanie $\cos^2 x + \sin x \cos^2 x = \frac{1+\sin x}{4}$ w przedziale $\langle 0, 2\pi \rangle$.

Odpowiedź: …….. .

Materiały pobrane z serwisu www.zadania.info

Zadanie 3. (*5 pkt*)

Uzasadnij, że $61^{16} < 18^{24}$.

Materiały pobrane z serwisu www.zadania.info

Zadanie 4.

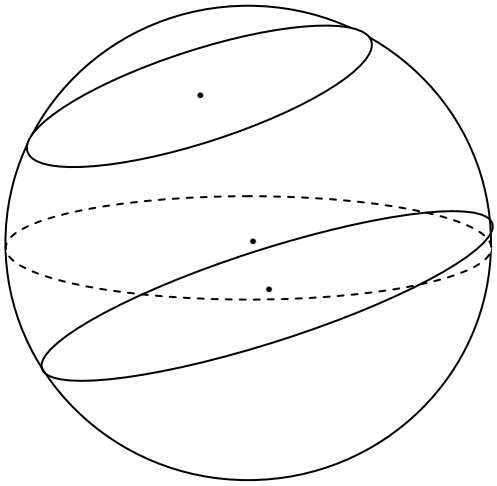

(*5 pkt*)

Kulę o promieniu R przecięto dwiema równoległymi płaszczyznami w sposób przedstawiony na poniższym rysunku. Przekroje mają promienie r_1 oraz r_2 i są odległe od siebie o a. Liczby r_1, a, r_2 w podanej kolejności tworzą trzywyrazowy ciąg arytmetyczny, którego różnica jest równa 1. Suma wyrazów tego ciągu jest równa 18. Znajdź długość promienia kuli.

Odpowiedź: …….. .

Materiały pobrane z serwisu www.zadania.info

Zadanie 5. (*5 pkt*)

Rozwiąż nierówność $|2x-4|+4x>|2x^2-4|$.

Materiały pobrane z serwisu www.zadania.info

Materiały pobrane z serwisu www.zadania.info

Odpowiedź: …….. .

Zadanie 6. *(5 pkt)*

Wyznacz wszystkie wartości parametru m, dla których jedno rozwiązanie równania $(m+2)x^2+2mx+1=0$ jest sinusem, a drugie – cosinusem tego samego kąta.

Odpowiedź: …….. .

Materiały pobrane z serwisu www.zadania.info

Zadanie 7.

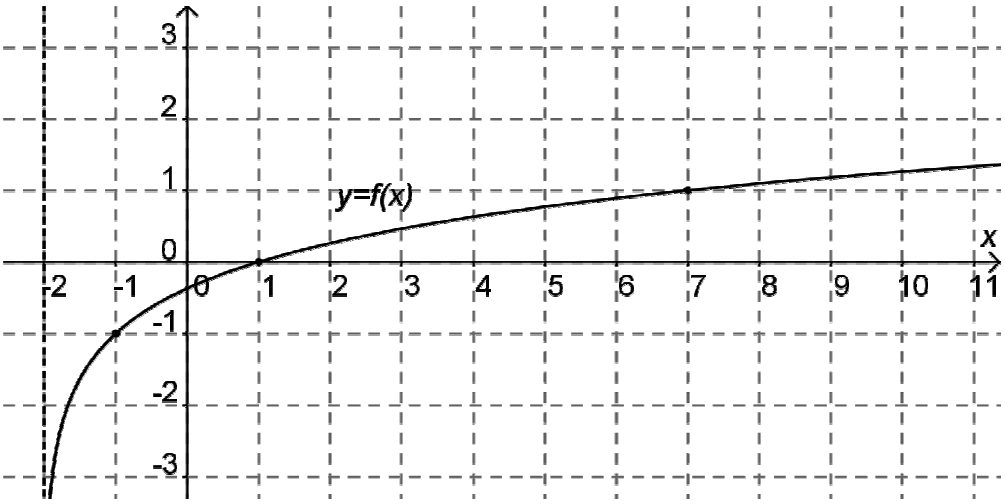

(*4 pkt*)

W układzie współrzędnych przedstawiony jest wykres funkcji $y = f(x)$, gdzie $f(x) = \log_a(x-k) + m$. Wyznacz wartości a, k, m.

Odpowiedź: …….. .

Materiały pobrane z serwisu www.zadania.info

Zadanie 8. (*4 pkt*)

Pole trójkąta ABC o danych wierzchołkach $A=(1,-2)$ oraz $B=(2,3)$ jest równe 4,5. Wyznacz współrzędne trzeciego wierzchołka wiedząc, że należy on do prostej o równaniu $x+y-2=0$.

Odpowiedź: …….. .

Materiały pobrane z serwisu www.zadania.info

Zadanie 9. (*6 pkt*)

Na bokach AC i BC trójkąta ABC obrano punkty P i Q takie, że $|AP|:|PC| = 2:1$ oraz $|BQ|:|QC| = 2:1$. Odcinki AQ i BP przecinają się w punkcie R. Wykaż, że pole czworokąta $CPRQ$ jest równe polu trójkąta ARP.

Materiały pobrane z serwisu www.zadania.info

Zadanie 10. (*4 pkt*)

W graniastosłupie prawidłowym czworokątnym przekątne ścian bocznych, wychodzące z tego samego wierzchołka, mają długość d i tworzą kąt o mierze α. Oblicz objętość tego graniastosłupa.

Odpowiedź: …….. .

Materiały pobrane z serwisu www.zadania.info

Zadanie 11. (*4 pkt*)

Oblicz prawdopodobieństwo otrzymania dokładnie dwóch jedynek lub trzech szóstek w doświadczeniu losowym, polegającym na pięciokrotnym rzucie symetryczną sześcienną kostką do gry.

Odpowiedź: …….. .

Materiały pobrane z serwisu www.zadania.info

BRUDNOPIS

Materiały pobrane z serwisu www.zadania.info

BRUDNOPIS

Materiały pobrane z serwisu www.zadania.info