CENTRALNA KOMISJA EGZAMINACYJNA

Arkusz zawiera informacje prawnie chronione do momentu rozpoczęcia egzaminu.

Układ graficzny © CKE 2013

UZUPEŁNIA ZDAJĄCY

KOD **PESEL**

Miejsce na naklejkę z kodem

☐ dysleksja

EGZAMIN MATURALNY Z MATEMATYKI

POZIOM ROZSZERZONY

8 MAJA 2015

Godzina rozpoczęcia: 9:00

Czas pracy: 180 minut

Liczba punktów do uzyskania: 50

Instrukcja dla zdającego

1. Sprawdź, czy arkusz egzaminacyjny zawiera 17 stron (zadania 1–11). Ewentualny brak zgłoś przewodniczącemu zespołu nadzorującego egzamin.
2. Rozwiązania zadań i odpowiedzi wpisuj w miejscu na to przeznaczonym.
3. Pamiętaj, że pominięcie argumentacji lub istotnych obliczeń w rozwiązaniu zadania otwartego może spowodować, że za to rozwiązanie nie będziesz mógł dostać pełnej liczby punktów.
4. Pisz czytelnie i używaj tylko długopisu lub pióra z czarnym tuszem lub atramentem.
5. Nie używaj korektora, a błędne zapisy wyraźnie przekreśl.
6. Pamiętaj, że zapisy w brudnopisie nie będą oceniane.
7. Możesz korzystać z zestawu wzorów matematycznych, cyrkla i linijki oraz kalkulatora prostego.
8. Na tej stronie oraz na karcie odpowiedzi wpisz swój numer PESEL i przyklej naklejkę z kodem.
9. Nie wpisuj żadnych znaków w części przeznaczonej dla egzaminatora.

MMA-R1_1P-152

Materiały pobrane z serwisu www.zadania.info

Zadanie 1. *(3 pkt)*

Wykaż, że dla każdej dodatniej liczby rzeczywistej x różnej od 1 oraz dla każdej dodatniej liczby rzeczywistej y różnej od 1 prawdziwa jest równość

$$\log_x(xy)\cdot\log_y\left(\frac{y}{x}\right)=\log_y(xy)\cdot\log_x\left(\frac{y}{x}\right).$$

Materiały pobrane z serwisu www.zadania.info

Zadanie 2. *(5 pkt)*

Dany jest wielomian $W(x) = x^3 - 3mx^2 + (3m^2 - 1)x - 9m^2 + 20m + 4$. Wykres tego wielomianu, po przesunięciu o wektor $\vec{u} = [-3, 0]$, przechodzi przez początek układu współrzędnych. Wyznacz wszystkie pierwiastki wielomianu W.

Odpowiedź: ..... .

Wypełnia egzaminator	Nr zadania	1.	2.
	Maks. liczba pkt	3	5
	Uzyskana liczba pkt		

Materiały pobrane z serwisu www.zadania.info

Zadanie 3. *(6 pkt)*

Wyznacz wszystkie wartości parametru m, dla których równanie $\left(m^2-m\right)x^2-x+1=0$ ma dwa różne rozwiązania rzeczywiste x_1, x_2 takie, że $\frac{1}{x_1+x_2} \le \frac{m}{3} \le \frac{1}{x_1}+\frac{1}{x_2}$.

Materiały pobrane z serwisu www.zadania.info

Materiały pobrane z serwisu www.zadania.info

Odpowiedź: .....

Wypełnia egzaminator	Nr zadania	3.
	Maks. liczba pkt	6
	Uzyskana liczba pkt	

Zadanie 4. *(6 pkt)*

Trzy liczby tworzą ciąg arytmetyczny. Jeśli do pierwszej z nich dodamy 5, do drugiej 3, a do trzeciej 4, to otrzymamy rosnący ciąg geometryczny, w którym trzeci wyraz jest cztery razy większy od pierwszego. Znajdź te liczby.

Odpowiedź: .....

Materiały pobrane z serwisu www.zadania.info

Zadanie 5. *(4 pkt)*

Rozwiąż równanie $\sin^2 2x - 4\sin^2 x + 1 = 0$ w przedziale $\langle 0, 2\pi \rangle$.

Odpowiedź: ..... .

Wypełnia egzaminator	Nr zadania	4.	5.
	Maks. liczba pkt	6	4
	Uzyskana liczba pkt		

Materiały pobrane z serwisu www.zadania.info

Zadanie 6. *(4 pkt)*

Rozwiąż nierówność $|2x-6|+|x+7|\geq 17$.

Odpowiedź: .....

Materiały pobrane z serwisu www.zadania.info

Zadanie 7. *(4 pkt)*

O trapezie $ABCD$ wiadomo, że można w niego wpisać okrąg, a ponadto długości jego boków AB, BC, CD, AD – w podanej kolejności – tworzą ciąg geometryczny. Uzasadnij, że trapez $ABCD$ jest rombem.

Wypełnia egzaminator	Nr zadania	6.	7.
	Maks. liczba pkt	4	4
	Uzyskana liczba pkt		

Materiały pobrane z serwisu www.zadania.info

Zadanie 8. *(4 pkt)*

Na boku AB trójkąta równobocznego ABC wybrano punkt D taki, że $|AD| : |DB| = 2 : 3$.
Oblicz tangens kąta ACD.

Materiały pobrane z serwisu www.zadania.info

Materiały pobrane z serwisu www.zadania.info

Odpowiedź: .....

Wypełnia egzaminator	Nr zadania	8.
	Maks. liczba pkt	4
	Uzyskana liczba pkt	

Zadanie 9. *(5 pkt)*

Wyznacz równania prostych stycznych do okręgu o równaniu $x^2 + y^2 + 4x - 6y - 3 = 0$ i zarazem prostopadłych do prostej $x + 2y - 6 = 0$.

Materiały pobrane z serwisu www.zadania.info

Materiały pobrane z serwisu www.zadania.info

Odpowiedź: .....

Wypełnia egzaminator	Nr zadania	9.
	Maks. liczba pkt	5
	Uzyskana liczba pkt	

Zadanie 10. *(6 pkt)*

Krawędź podstawy ostrosłupa prawidłowego czworokątnego $ABCDS$ ma długość a. Ściana boczna jest nachylona do płaszczyzny podstawy ostrosłupa pod kątem 2α. Ostrosłup ten przecięto płaszczyzną, która przechodzi przez krawędź podstawy i dzieli na połowy kąt pomiędzy ścianą boczną i podstawą. Oblicz pole powstałego przekroju tego ostrosłupa.

Materiały pobrane z serwisu www.zadania.info

Materiały pobrane z serwisu www.zadania.info

Odpowiedź: .....

Wypełnia egzaminator	Nr zadania	10.
	Maks. liczba pkt	6
	Uzyskana liczba pkt	

Zadanie 11. *(3 pkt)*

Rozważmy rzut sześcioma kostkami do gry, z których każda ma inny kolor. Oblicz prawdopodobieństwo zdarzenia polegającego na tym, że uzyskany wynik rzutu spełnia równocześnie trzy warunki:

- dokładnie na dwóch kostkach otrzymano po jednym oczku;
- dokładnie na trzech kostkach otrzymano po sześć oczek;
- suma wszystkich otrzymanych liczb oczek jest parzysta.

Odpowiedź: .....

Wypełnia egzaminator	Nr zadania	11.
	Maks. liczba pkt	3
	Uzyskana liczba pkt	

Materiały pobrane z serwisu www.zadania.info

BRUDNOPIS *(nie podlega ocenie)*

Materiały pobrane z serwisu www.zadania.info