WPISUJE ZDAJĄCY

KOD | PESEL

OKRĘGOWA KOMISJA EGZAMINACYJNA W POZNANIU

STYCZEŃ 2014

MATERIAŁ ĆWICZENIOWY Z MATEMATYKI

POZIOM ROZSZERZONY

Instrukcja dla zdającego

1. Sprawdź, czy arkusz zawiera zadania 1 . – 11. Ewentualny brak zgłoś przewodniczącemu zespołu nadzorującego.
2. Rozwiązania zadań i odpowiedzi zamieść w miejscu na to przeznaczonym.
3. Pamiętaj, że pominięcie argumentacji lub istotnych obliczeń w rozwiązaniu zadania może spowodować, że za to rozwiązanie nie będziesz mógł dostać pełnej liczby punktów.
4. Pisz czytelnie i używaj tylko długopisu lub pióra z czarnym tuszem lub atramentem.
5. Nie używaj korektora, a błędne zapisy przekreśl.
6. Pamiętaj, że zapisy w brudnopisie nie podlegają ocenie.
7. Możesz korzystać z zestawu wzorów matematycznych, cyrkla i linijki oraz kalkulatora.

Życzymy powodzenia.

Czas pracy: 180 minut

Liczba punktów do uzyskania: 50

Materiały pobrane z serwisu www.zadania.info

Zadanie 1. (*5 pkt*)

Udowodnij, że suma sześcianów trzech kolejnych liczb naturalnych jest podzielna przez 9.

Materiały pobrane z serwisu www.zadania.info

Zadanie 2. (*4 pkt*)

Rozwiąż równanie $||x-1|-|3-x||=2$.

Odpowiedź: ……...

Materiały pobrane z serwisu www.zadania.info

Zadanie 3. (*4 pkt*)

Jednym z pierwiastków wielomianu $W(x) = x^3 + mx^2 + nx + 2$ jest liczba 1. Reszta z dzielenia wielomianu $W(x)$ przez dwumian $x+1$ jest równa 4. Oblicz współczynniki m i n.

Odpowiedź: …….. .

Materiały pobrane z serwisu www.zadania.info

Zadanie 4. (*4 pkt*)

Dany jest okrąg o równaniu $x^2 + y^2 - 10x + 4y + 25 = 0$. Napisz równania stycznych do tego okręgu, przechodzących przez początek układu współrzędnych.

Odpowiedź: ……...

Materiały pobrane z serwisu www.zadania.info

Zadanie 5. (*4 pkt*)

 ykaż, że w trójkącie prostokątnym suma długości obu przyprostokątnych jest równa sumie długości średnic okręgu wpisanego i opisanego na tym trójkącie.

Materiały pobrane z serwisu www.zadania.info

Zadanie 6. (*4 pkt*)

Rozwiąż równanie $\cos^2 x + \sin x \cos^2 x = \frac{1+\sin x}{4}$ w przedziale $\langle 0, 2\pi \rangle$.

Odpowiedź: …….. .

Materiały pobrane z serwisu www.zadania.info

Zadanie 7. *(5 pkt)*

Ciąg liczbowy *(a, b, c)* jest arytmetyczny i $a+b+c=36$, natomiast ciąg *(a-2, b+4, c+18)* jest geometryczny. Oblicz a, b, c.

Odpowiedź: ……...

Materiały pobrane z serwisu www.zadania.info

Zadanie 8. (*5 pkt*)

Obwód pewnego trójkąta jest równy $20\,\text{cm}$, a jeden z kątów ma miarę $\frac{\pi}{6}$. Promień okręgu opisanego na tym trójkącie ma długość $6\,\text{cm}$. Wyznacz długości boków trójkąta tak, aby jego pole było największe. Oblicz pole tego trójkąta.

Odpowiedź: …….. .

Materiały pobrane z serwisu www.zadania.info

Zadanie 9. (*6 pkt*)

Oblicz wszystkie wartości parametru m, dla których równanie $x^2 - (m+2)\,x + m + 4 = 0$ ma dwa różne pierwiastki rzeczywiste x_1, x_2 takie, że $x_1^3 + x_2^3 = -m^4 + m^3 + 15m^2 - 6m + 12$.

Odpowiedź: ……...

Materiały pobrane z serwisu www.zadania.info

Zadanie 10. (*4 pkt*)

W graniastosłupie prawidłowym czworokątnym przekątne ścian bocznych, wychodzące z tego samego wierzchołka, mają długość d i tworzą kąt o mierze α. Oblicz objętość tego graniastosłupa.

Odpowiedź: …….. .

Materiały pobrane z serwisu www.zadania.info

Zadanie 11. (*5 pkt*)

Liczba uczniów w klasie jest 812 razy mniejsza od liczby utworzonych z nich uporządkowanych trójek. Oblicz prawdopodobieństwo wylosowania trzech osób, które są zapisane w dzienniku pod numerami pierwszym, drugim i trzecim.

Odpowiedź: ……..

Materiały pobrane z serwisu www.zadania.info