dysleksja

MATERIAŁ DIAGNOSTYCZNY Z MATEMATYKI

Arkusz II

POZIOM ROZSZERZONY

Czas pracy 150 minut

ARKUSZ II

GRUDZIEŃ

ROK 2005

Instrukcja dla ucznia

1. Sprawdź, czy arkusz zawiera 12 ponumerowanych stron. Ewentualny brak zgłoś przewodniczącemu zespołu nadzorującego badanie.
2. Rozwiązania i odpowiedzi zapisz w miejscu na to przeznaczonym.
3. W rozwiązaniach zadań przedstaw tok rozumowania prowadzący do ostatecznego wyniku.
4. Pisz czytelnie. Używaj długopisu/pióra tylko z czarnym tuszem/atramentem.
5. Nie używaj korektora, a błędne zapisy wyraźnie przekreśl.
6. Pamiętaj, że zapisy w brudnopisie nie podlegają ocenie.
7. Możesz korzystać z zestawu wzorów matematycznych, cyrkla i linijki oraz kalkulatora.
8. Wypełnij tę część karty odpowiedzi, którą koduje uczeń. Nie wpisuj żadnych znaków w części przeznaczonej dla oceniającego.
9. Na karcie odpowiedzi wpisz swoją datę urodzenia i PESEL. Zamaluj ■ pola odpowiadające cyfrom numeru PESEL. Błędne zaznaczenie otocz kółkiem ■ i zaznacz właściwe.

Życzymy powodzenia!

Za rozwiązanie wszystkich zadań można otrzymać łącznie **50 punktów**

Wypełnia uczeń przed rozpoczęciem pracy

PESEL UCZNIA

Wypełnia uczeń przed rozpoczęciem pracy

KOD UCZNIA

Materiały pobrane z serwisu www.zadania.info

Zadanie 11. (*6 pkt*)

Wyznacz wszystkie liczby całkowite k, dla których funkcja $f(x) = x^2 - 2^k \cdot x + 2^k + \frac{5}{4}$ przyjmuje wartości dodatnie dla każdego $x \in R$.

Materiały pobrane z serwisu www.zadania.info

Zadanie 12. (*5 pkt*)

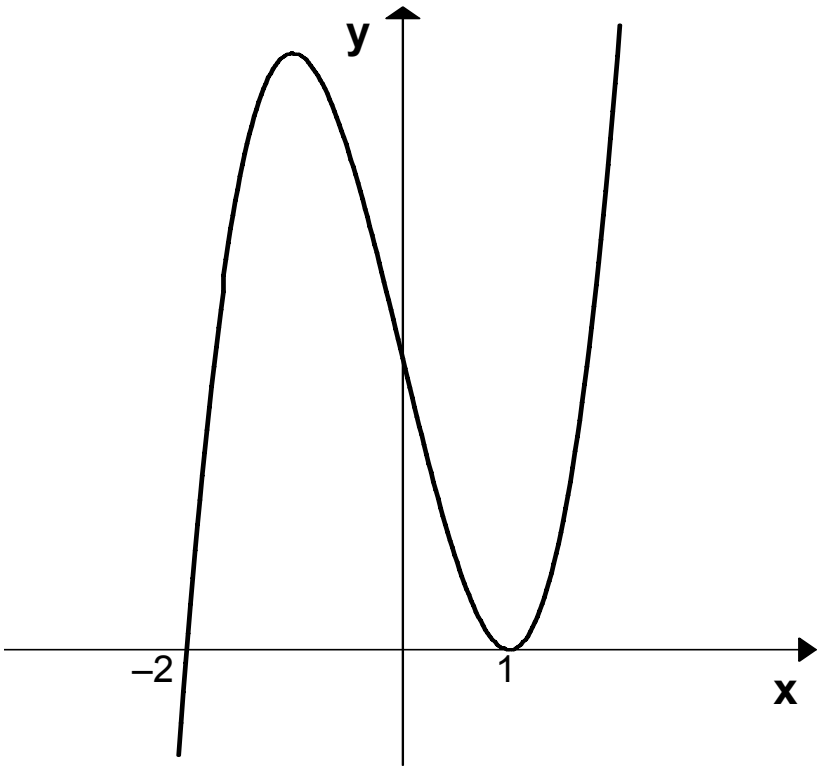

Powyższy rysunek przedstawia fragment wykresu pewnej funkcji wielomianowej $W(x)$ stopnia trzeciego. Jedynymi miejscami zerowymi tego wielomianu są liczby (-2) oraz 1, a pochodna $W'(-2)=18$.

a) Wyznacz wzór wielomianu $W(x)$.

b) Wyznacz równanie prostej stycznej do wykresu tego wielomianu w punkcie o odciętej $x=3$.

Materiały pobrane z serwisu www.zadania.info

Materiały pobrane z serwisu www.zadania.info

Zadanie 13. (*5 pkt*)

Sporządź wykres funkcji $f(x)=\left|\frac{x-4}{x-2}\right|$, a następnie korzystając z tego wykresu, wyznacz wszystkie wartości parametru k, dla których równanie $\left|\frac{x-4}{x-2}\right|=k$, ma dwa rozwiązania, których iloczyn jest liczbą ujemną.

Materiały pobrane z serwisu www.zadania.info

Zadanie 14. (*4 pkt*)

Niech $A, B \subset \Omega$ będą zdarzeniami losowymi, takimi że $P(A) = \frac{5}{12}$ oraz $P(B) = \frac{7}{11}$.

Zbadaj, czy zdarzenia A i B są rozłączne.

Materiały pobrane z serwisu www.zadania.info

Zadanie 15. (*5 pkt*)

Dany jest nieskończony ciąg geometryczny postaci: $2, \frac{2}{p-1}, \frac{2}{(p-1)^2}, \frac{2}{(p-1)^3}, \ldots$.

Wyznacz wszystkie wartości p, dla których granicą tego ciągu jest liczba:

a) 0.

b) 2.

Materiały pobrane z serwisu www.zadania.info

Zadanie 16. (*7 pkt*)

Dane jest równanie postaci $(\cos x - 1)\cdot(\cos x + p + 1) = 0$, gdzie $p \in R$ jest parametrem.

a) Dla $p = -1$ wypisz wszystkie rozwiązania tego równania należące do przedziału $\langle 0;5 \rangle$.

b) Wyznacz wszystkie wartości parametru p, dla których dane równanie ma w przedziale $\langle -\pi;\pi \rangle$ trzy różne rozwiązania.

Materiały pobrane z serwisu www.zadania.info

Zadanie 17. (*4 pkt*)

W trójkącie prostokątnym ABC ($\sphericalangle BCA = 90^\circ$) dane są długości przyprostokątnych: $|BC| = a$ i $|CA| = b$. Dwusieczna kąta prostego tego trójkąta przecina przeciwprostokątną AB w punkcie D. Wykaż, że długość odcinka CD jest równa $\frac{a \cdot b}{a+b} \cdot \sqrt{2}$. Sporządź pomocniczy rysunek uwzględniając podane oznaczenia.

Materiały pobrane z serwisu www.zadania.info

Zadanie 18. (*8 pkt*)

Oblicz miary kątów dowolnego czworokąta wpisanego w okrąg o promieniu $R = 5\sqrt{2}$, wiedząc ponadto, że jedna z przekątnych tego czworokąta ma długość 10, zaś iloczyn sinusów wszystkich jego kątów wewnętrznych równa się $\frac{3}{8}$.

Materiały pobrane z serwisu www.zadania.info

Zadanie 19. (*6 pkt*)

Korzystając z zasady indukcji matematycznej, udowodnij, że każda liczba naturalna $n \geq 5$ spełnia nierówność $2^n > n^2 + n - 1$.

Materiały pobrane z serwisu www.zadania.info

BRUDNOPIS

Materiały pobrane z serwisu www.zadania.info