PRÓBNY EGZAMIN MATURALNY Z MATEMATYKI

(OKE POZNAŃ)

POZIOM ROZSZERZONY

13 STYCZNIA 2011

CZAS PRACY: 180 MINUT

Materiały pobrane z serwisu www.zadania.info

ZADANIE 1 (4 PKT.)

Rozwiąż nierówność $|x| + |x-4| \leqslant 6 - x$.

Materiały pobrane z serwisu www.zadania.info

ZADANIE 2 (4 PKT.)

Wielomian $W(x) = x^3 + bx^2 + cx - 4$ jest podzielny przez trójmian kwadratowy $x^2 - x - 2$. Wyznacz współczynniki b i c wielomianu $W(x)$.

Materiały pobrane z serwisu www.zadania.info

ZADANIE 3 (4 PKT.)

Wyznacz wszystkie rozwiązania równania $\frac{\operatorname{tg} x}{\cos x} - 2\sin x = 0$.

Materiały pobrane z serwisu www.zadania.info

ZADANIE 4 (4 PKT.)

Narysuj wykres funkcji $y = 2^x$, a następnie narysuj wykres funkcji $g(x) = |f(x+2) - 3|$.

Materiały pobrane z serwisu www.zadania.info

ZADANIE 5 (4 PKT.)

Dany jest okrąg o równaniu $x^2 + y^2 - 10x + 4y + 25 = 0$. Napisz równania stycznych do tego okręgu, przechodzących przez początek układu współrzędnych.

Materiały pobrane z serwisu www.zadania.info

Materiały pobrane z serwisu www.zadania.info

ZADANIE 6 (4 PKT.)

Wykaż, że w dowolnym równoległoboku suma kwadratów długości przekątnych jest równa sumie kwadratów długości wszystkich boków.

Materiały pobrane z serwisu www.zadania.info

ZADANIE 7 (4 PKT.)

Oblicz wartość funkcji $f(x) = |1 - 2^{x-3}|$ dla argumentu $x = 3\log_{0,4} 2 - \log_{0,4} 3 \cdot \log_3 125$.

Materiały pobrane z serwisu www.zadania.info

ZADANIE 8 (5 PKT.)

Dane jest równanie $(2m+1)x^2-(m+3)x+2m+1=0$ z niewiadomą x. Wyznacz te wartości parametru m, dla których suma odwrotności różnych pierwiastków danego równania jest większa od 1.

Materiały pobrane z serwisu www.zadania.info

Materiały pobrane z serwisu www.zadania.info

ZADANIE 9 (4 PKT.)

Ciąg (a, b, c) jest ciągiem arytmetycznym. Suma jego wyrazów jest równa 18. Jeżeli pierwszą z liczb zmniejszymy o 25%, a trzecią zwiększymy o 50%, to otrzymamy trzy kolejne wyrazy ciągu geometrycznego. Wyznacz liczby a, b, c.

Materiały pobrane z serwisu www.zadania.info

Materiały pobrane z serwisu www.zadania.info

ZADANIE 10 (4 PKT.)

Krawędź podstawy ostrosłupa trójkątnego prawidłowego jest równa 6. Jego objętość jest równa $9\sqrt{3}$. Wyznacz długość wysokości ściany bocznej ostrosłupa.

Materiały pobrane z serwisu www.zadania.info

ZADANIE 11 (4 PKT.)

Wśród dziesięciu losów loteryjnych znajduje się jeden los z główną wygraną oraz dwa losy uprawniające do wylosowania następnego losu. Oblicz prawdopodobieństwo wygrania przy zakupie jednego losu.

Materiały pobrane z serwisu www.zadania.info

ZADANIE 12 (5 PKT.)

Dany jest równoramienny trójkąt prostokątny, którego przeciwprostokątna ma długość 2. Bok AB prostokąta $ABCD$ zawiera się w przeciwprostokątnej tego trójkąta, zaś punkty C i D należą do przyprostokątnych. Oblicz długości boków prostokąta $ABCD$ wiedząc, że kwadrat długości jego przekątnej AC ma wartość najmniejszą z możliwych.

Materiały pobrane z serwisu www.zadania.info